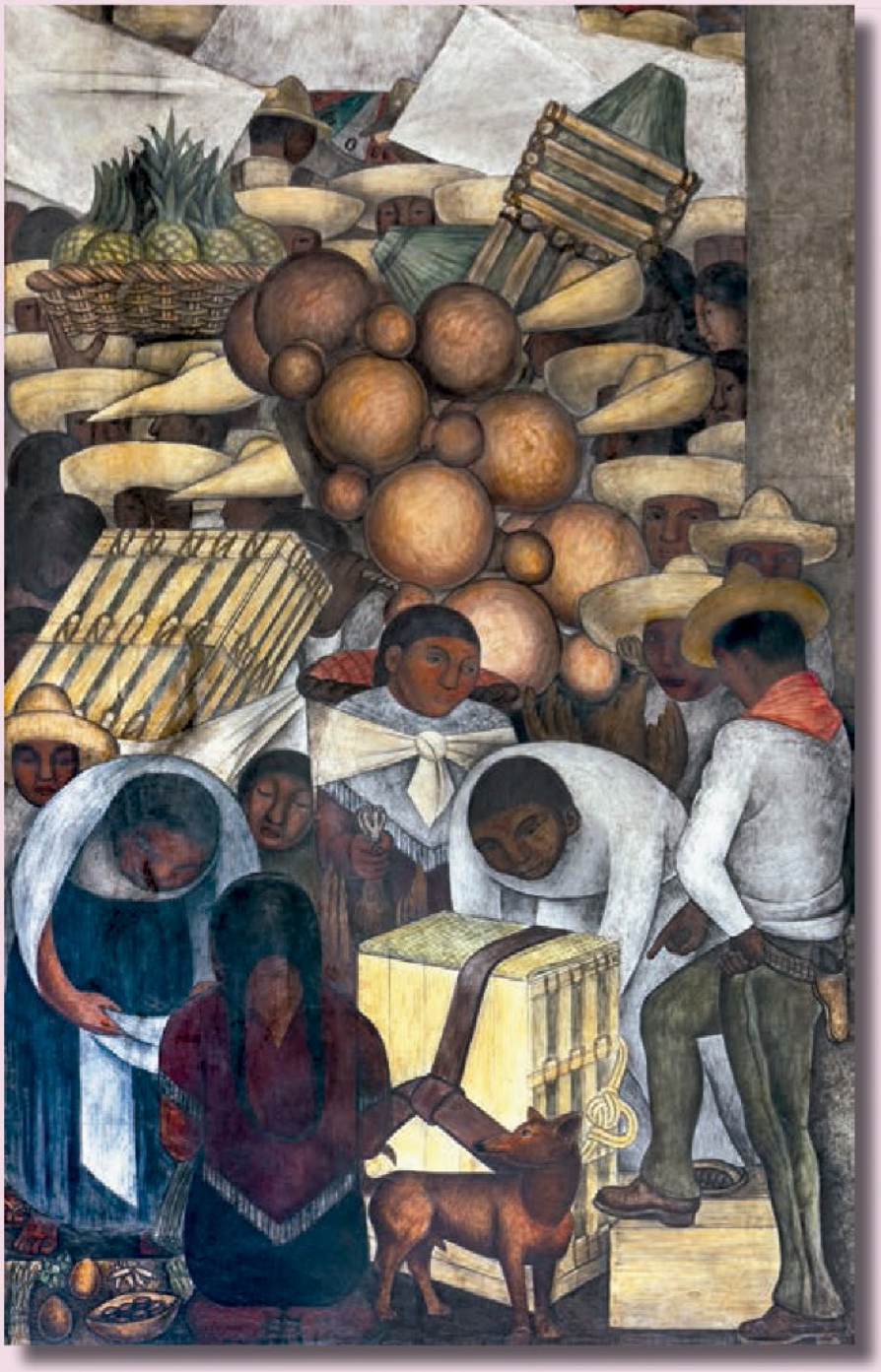

Desafíos Matemáticos

Quinto grado

30 Cuadrados o triángulos

Consigna

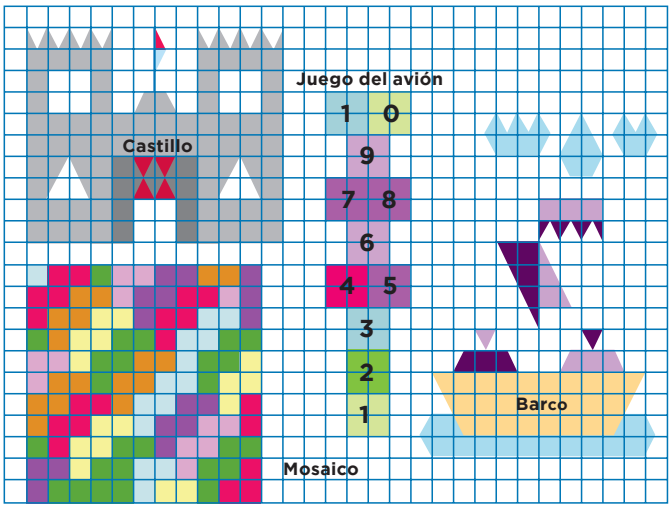

Trabaja individualmente para hacer lo que se indica a continuación.

Elige dos de las figuras que aparecen a la izquierda y reprodúcelas, del mismo tamaño y en la misma posición, en las retículas que aparecen enseguida, una en la cuadrangular y otra en la triangular. Después contesta las preguntas.

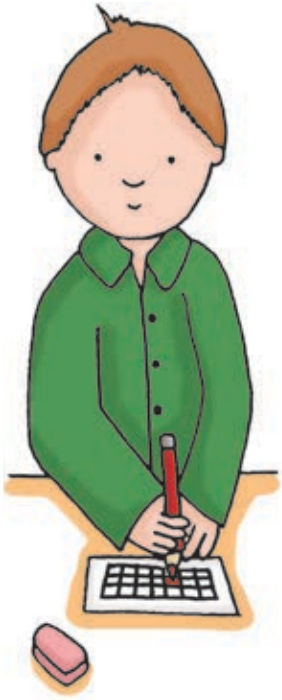

Retícula cuadrangular

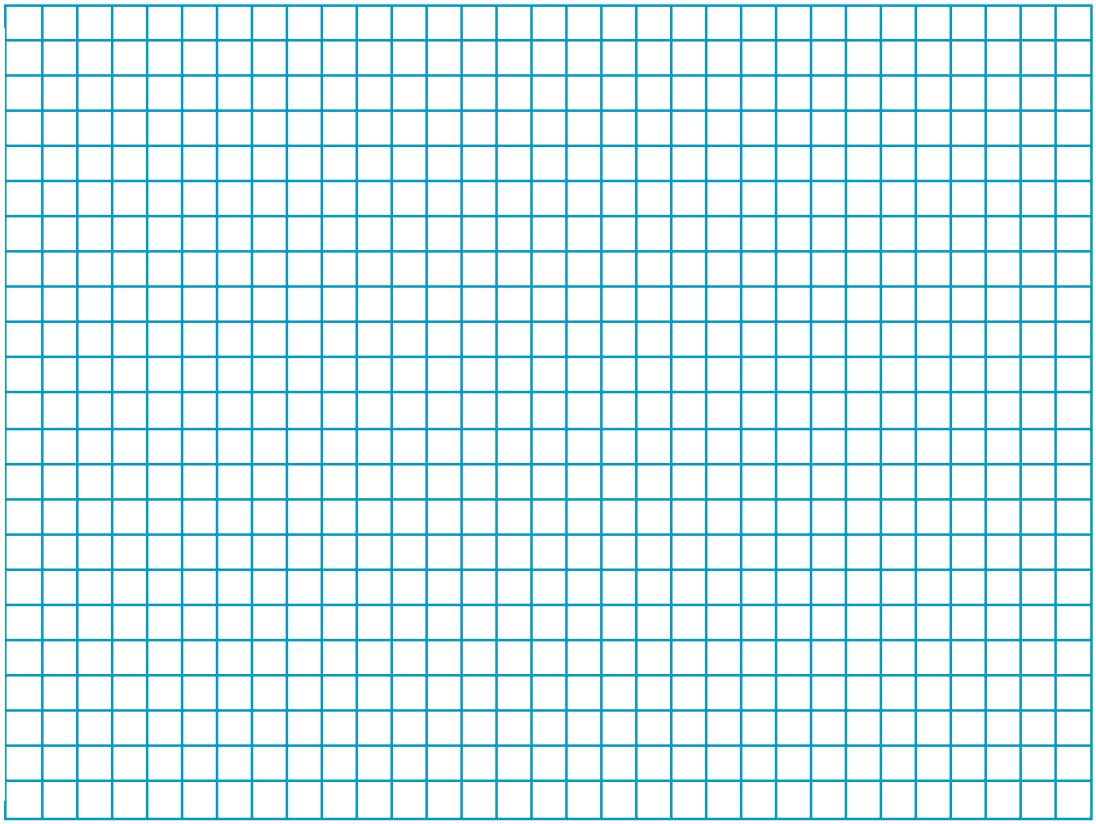

Retícula triangular

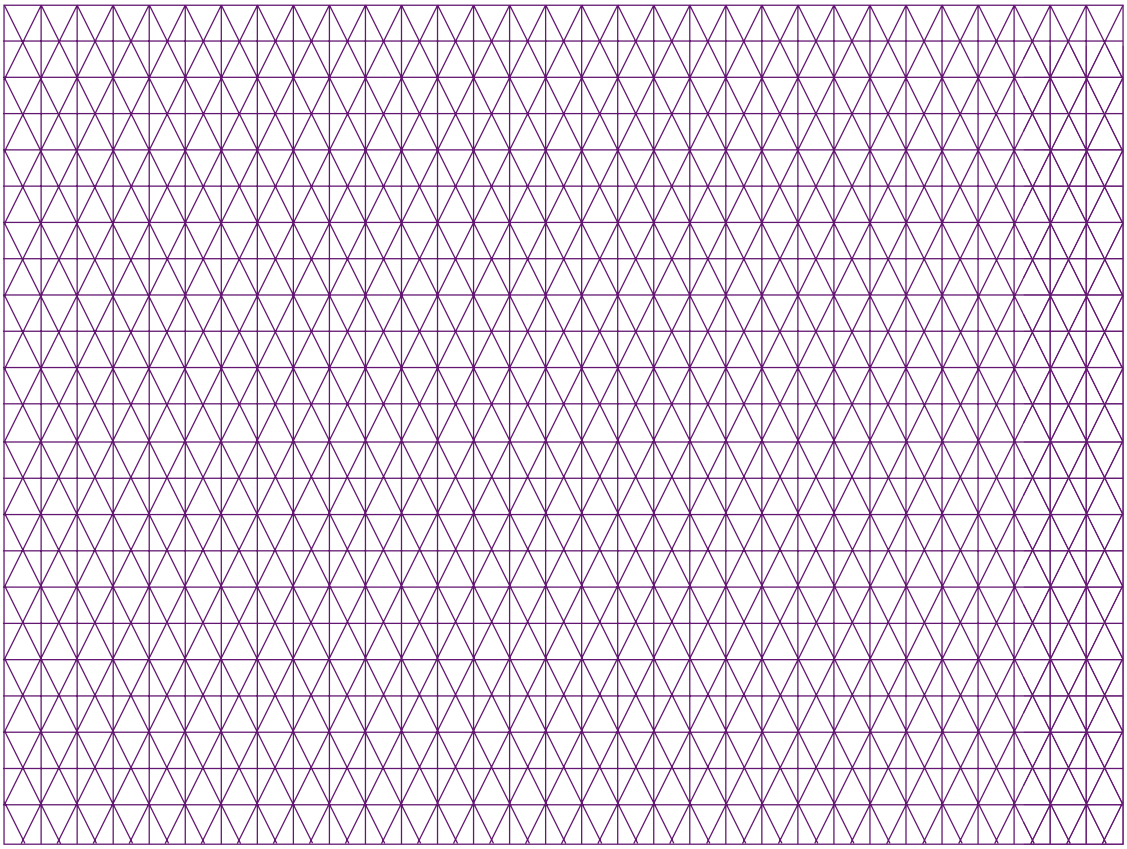

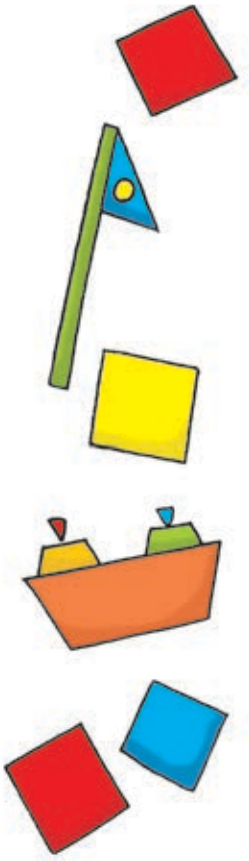

a) Inés dibujó el castillo en la retícula cuadrangular. Dice que del punto más alto de la bandera hay un cuadrito hacia arriba y seis a la izquierda. ¿Tiene razón? ¿Por qué?

b)

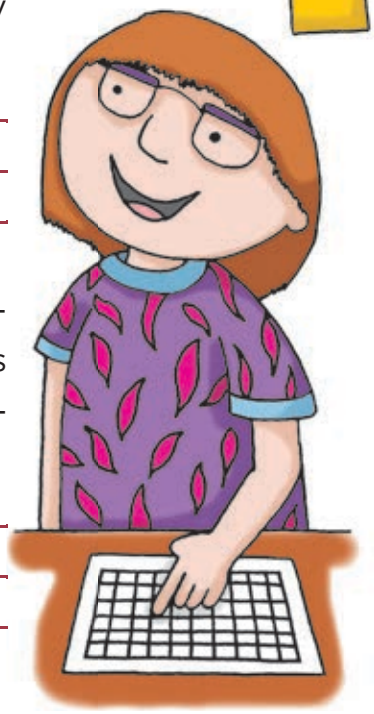

Beto dibujó el barco en la retícula triangular. Dice que empezó a dibujar el barco marcando un punto que se localiza seis unidades de abajo hacia arriba y una unidad de derecha a izquierda. ¿Tiene razón? ¿Por qué?